Challenge mathématique 2024 – 2025
Manche 3 – Niveau 2B (problème 1 jour 3)

<u>Chez le fleuriste</u>

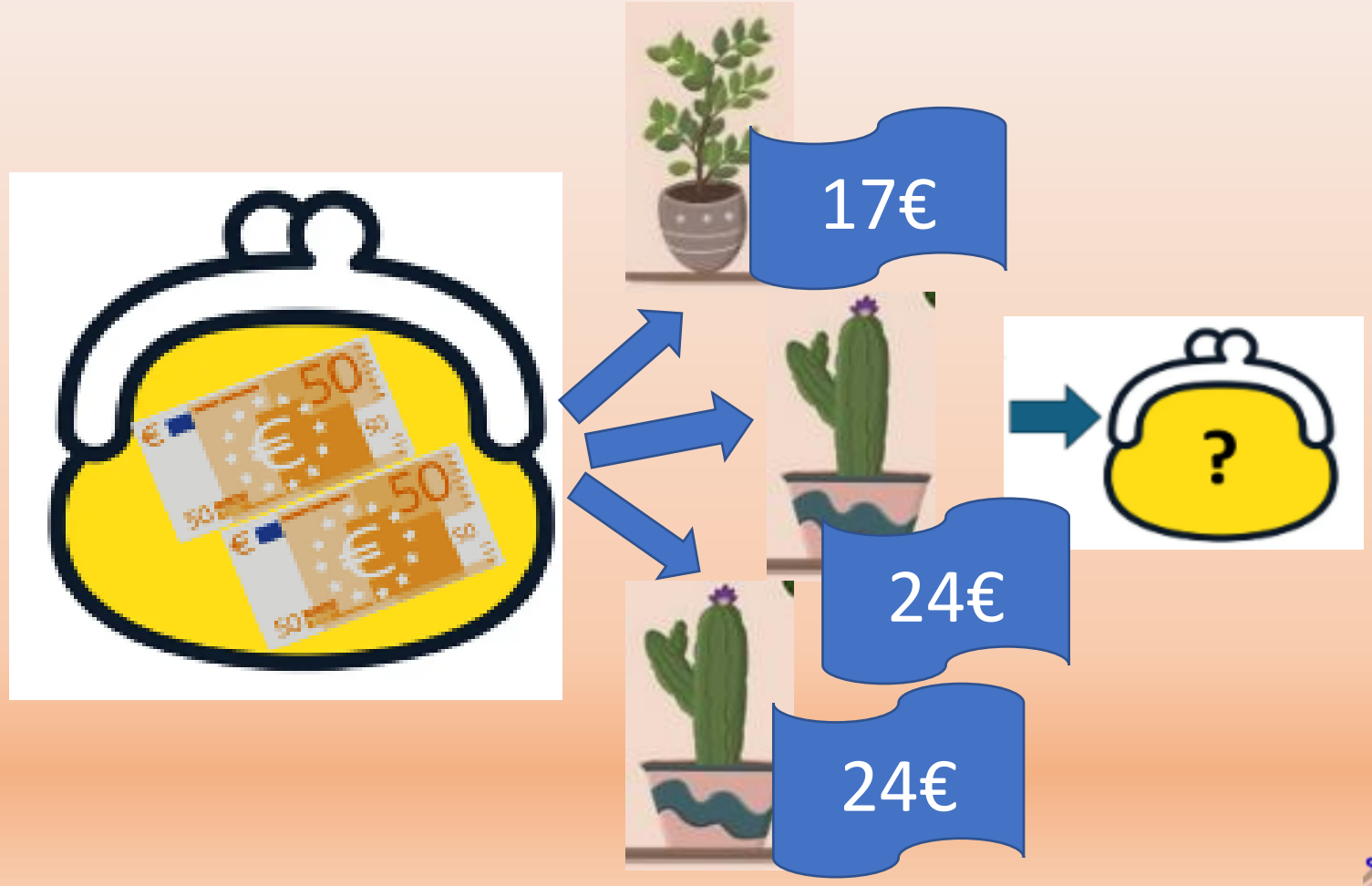

Après ces achats, combien d'argent reste-t-il dans le portemonnaie ?

Challenge mathématique 2024 – 2025
Manche 3 – Niveau 2B (problème 2 jour 3)

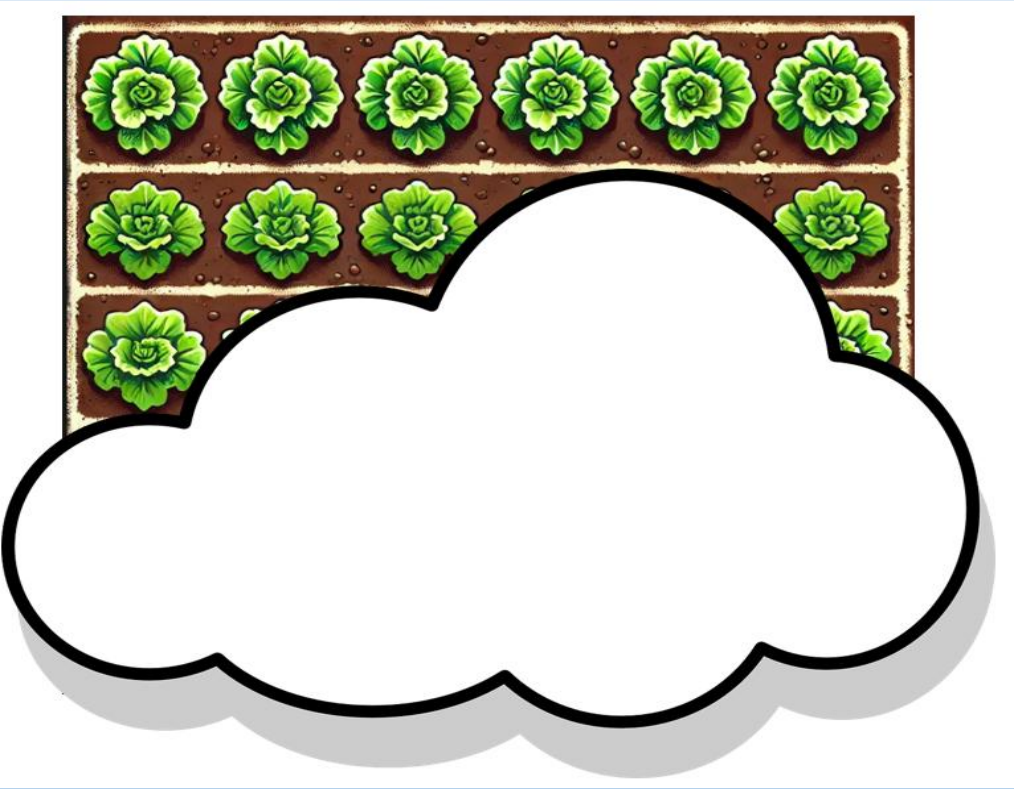

<u>Les rangées de salades :</u>

Dans le jardin, il y a 72 salades.
Sur chaque rangée, il y a le même nombre de salades.

Combien a-t-on planté de rangées de salades ?

Challenge mathématique 2024 – 2025
Manche 3 – Niveau 2B

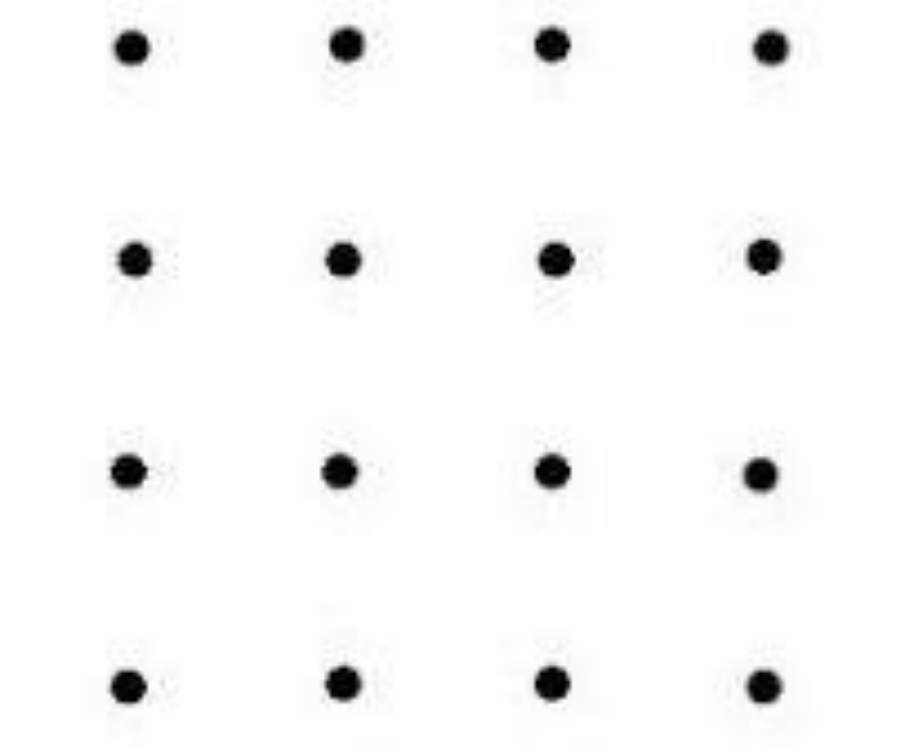

<u>Les carrés</u>

Relie des points pour former un carré.

Trouve tous les carrés possibles.

<u>Bonus n°1 :</u> problème atypique

Challenge mathématique 2024 – 2025
Manche 3 – Niveau 2B

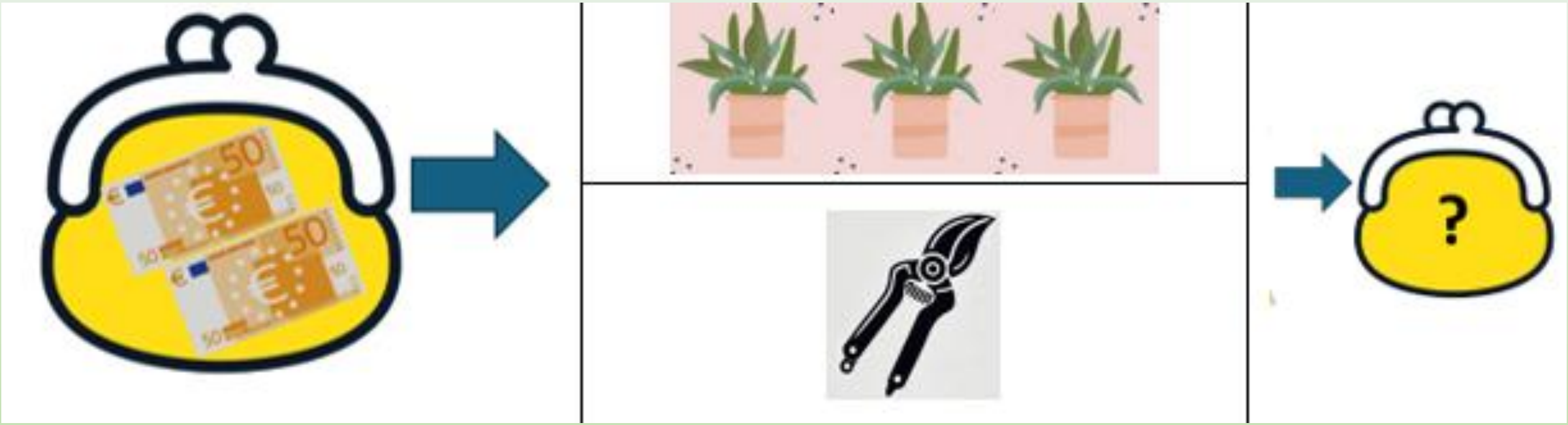

<u>Bonus n°2 :</u> production d’énoncé